Date :

1

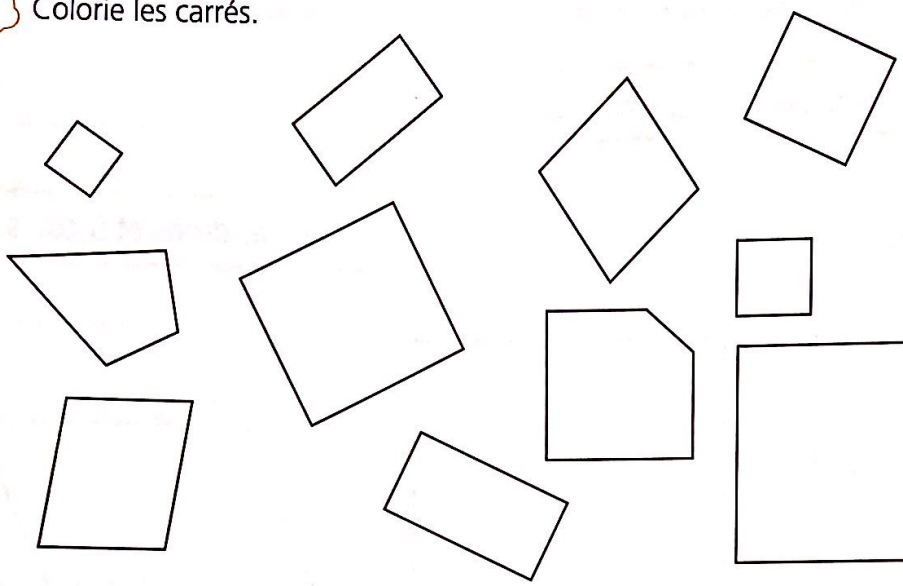

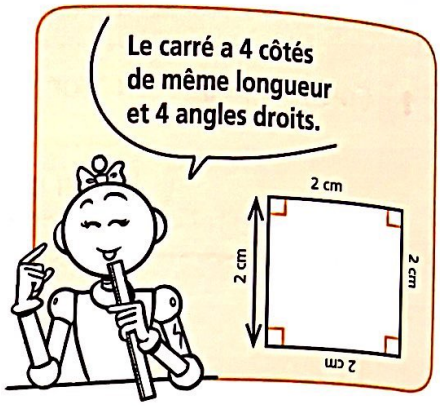

Colorie les carrés.

2 Trace les carrés à partir des points en respectant la longueur des côtés demandée.

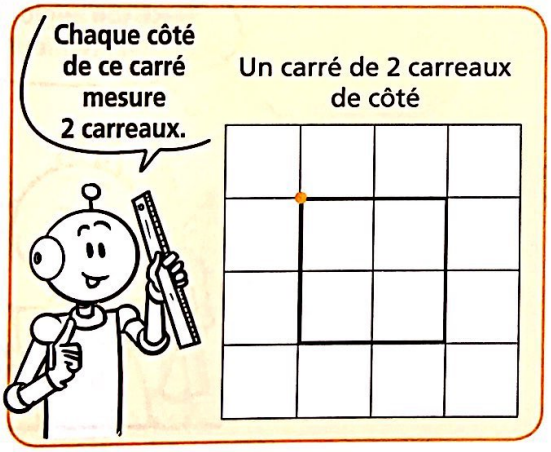

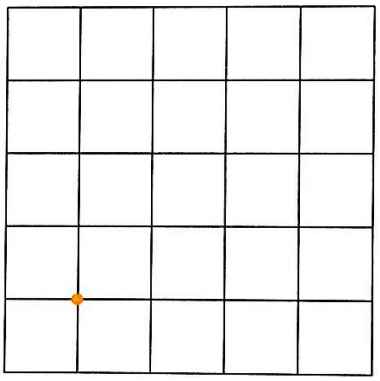

Un carré de 3 carreaux de côté

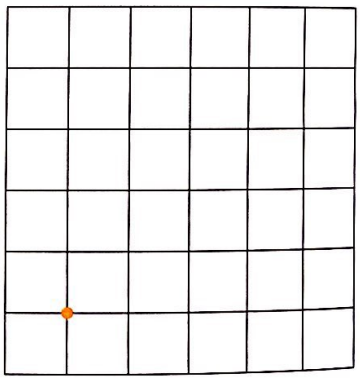

Un carré de 4 carreaux de côté

3

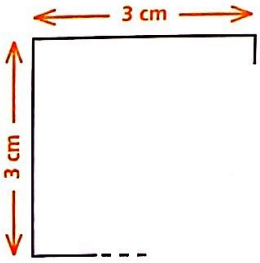

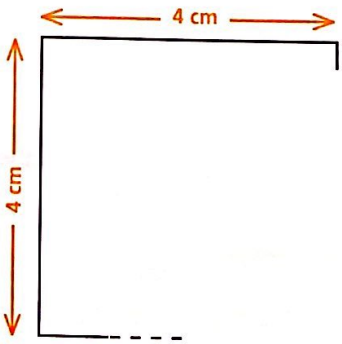

Termine le tracé de ces carrés en utilisant ton équerre et ton double décimètre.

Scanné avec CamScanner

Date :

1

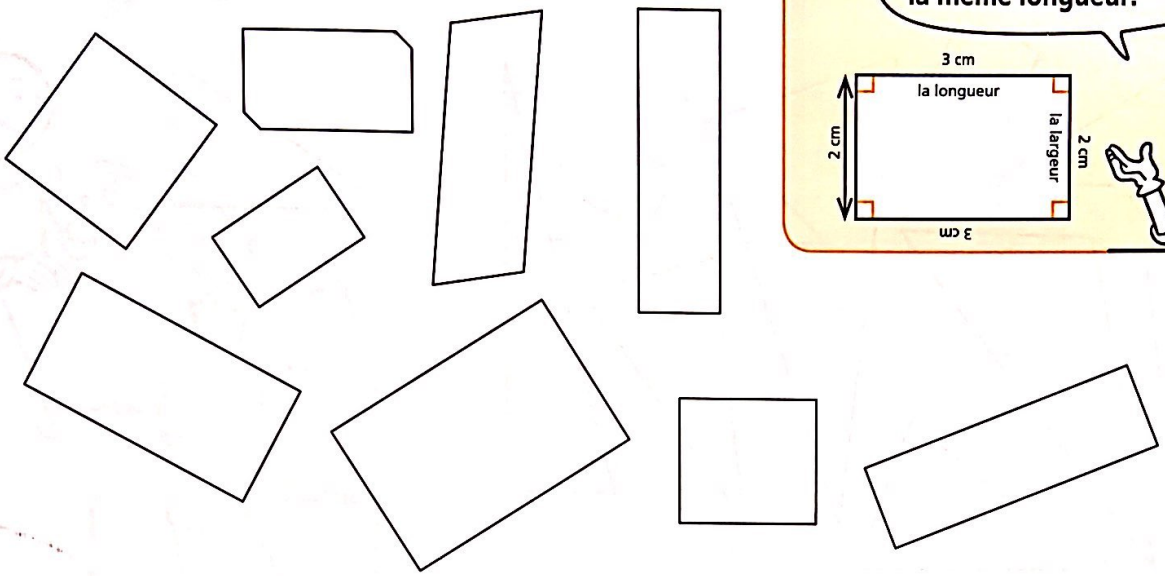

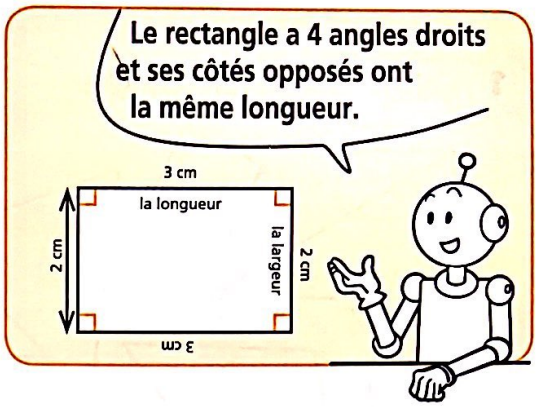

Colorie les rectangles.

2

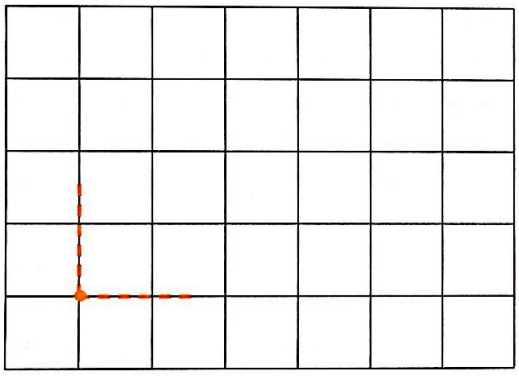

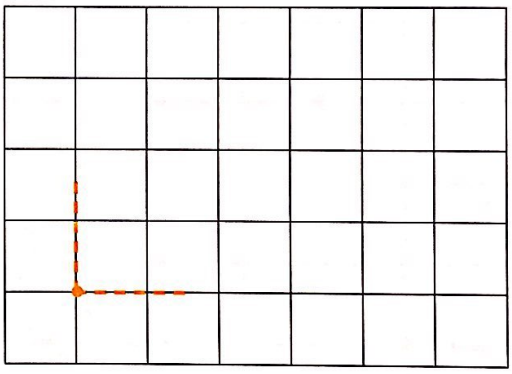

Trace deux rectangles à partir des points en respectant les consignes.

6 carreaux de longueur
3 carreaux de largeur

5 carreaux de longueur
4 carreaux de largeur

3

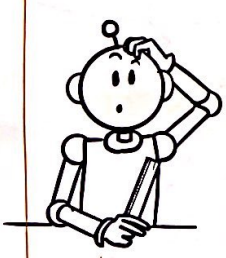

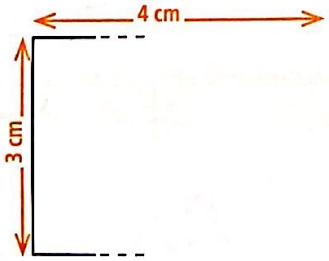

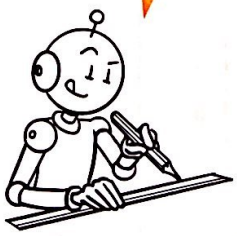

Termine le tracé de ces rectangles en respectant les consignes de Tirobot.

Trace un rectangle de 4 cm de longueur et de 3 cm de largeur.

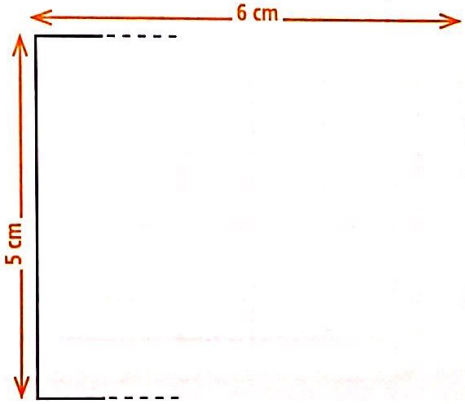

Trace un rectangle de 6 cm de longueur et de 5 cm de largeur.

Scanné avec CamScanner

Le triangle rectangle

Date :

1

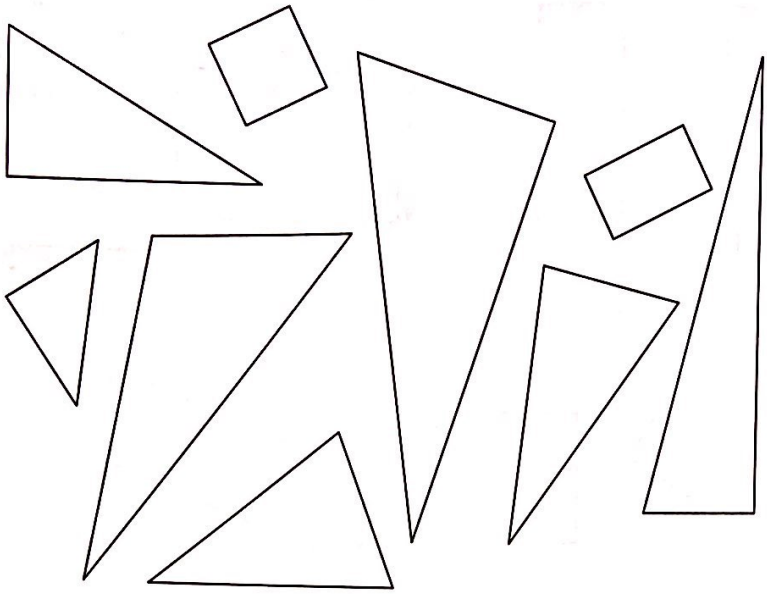

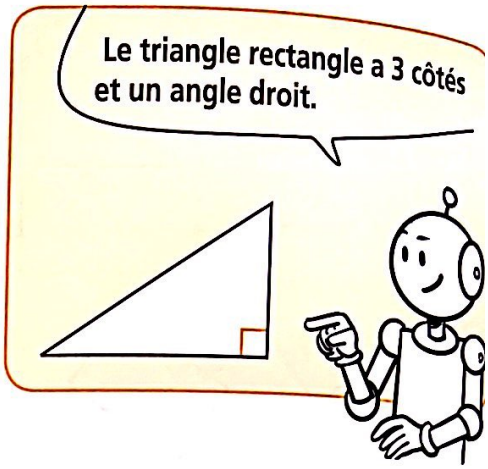

Colorie les triangles rectangles.

2

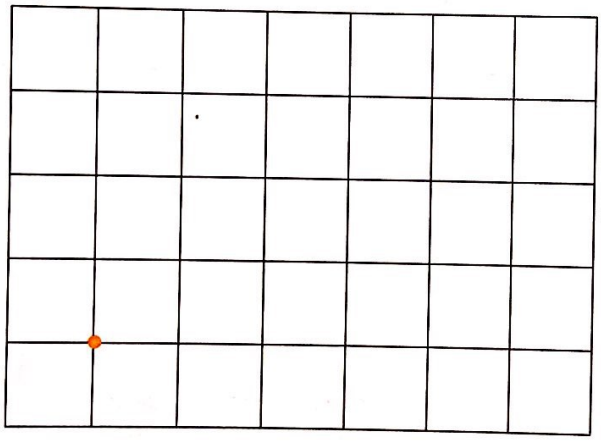

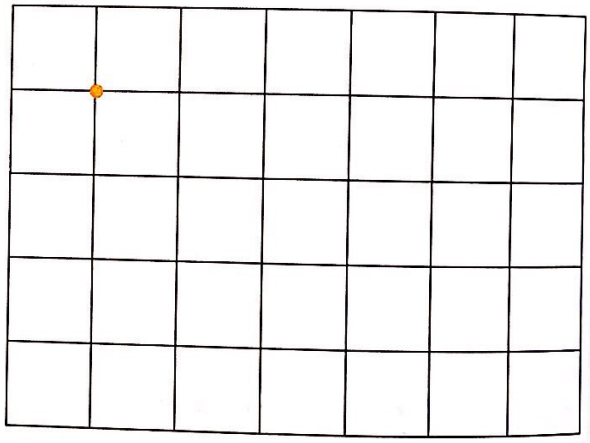

Trace un triangle rectangle dans chaque quadrillage à partir du point orange.

3

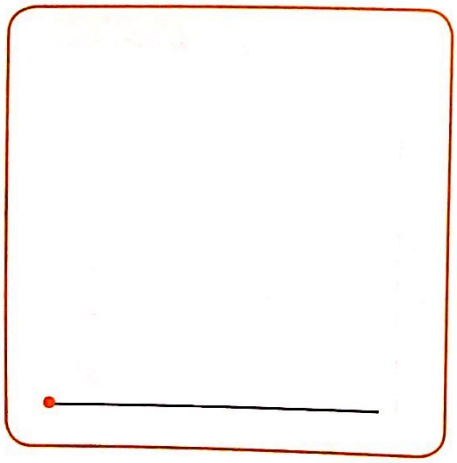

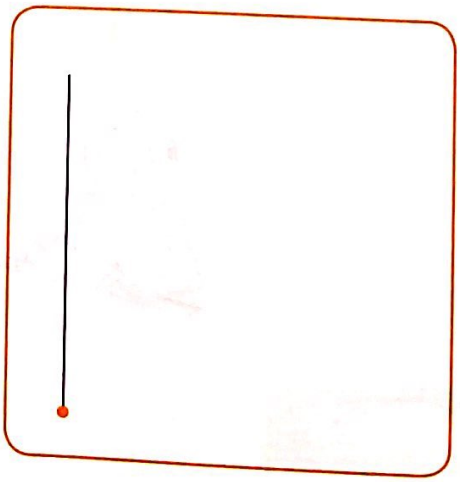

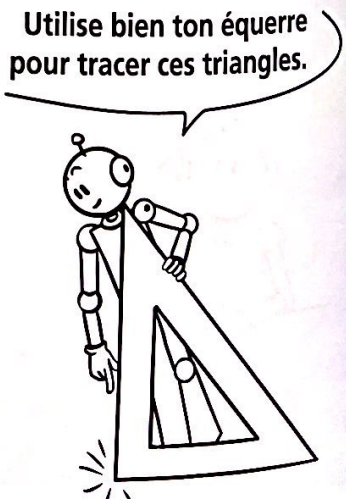

Termine ces triangles rectangles à partir de chaque trait déjà tracé.

Scanné avec CamScanner

1

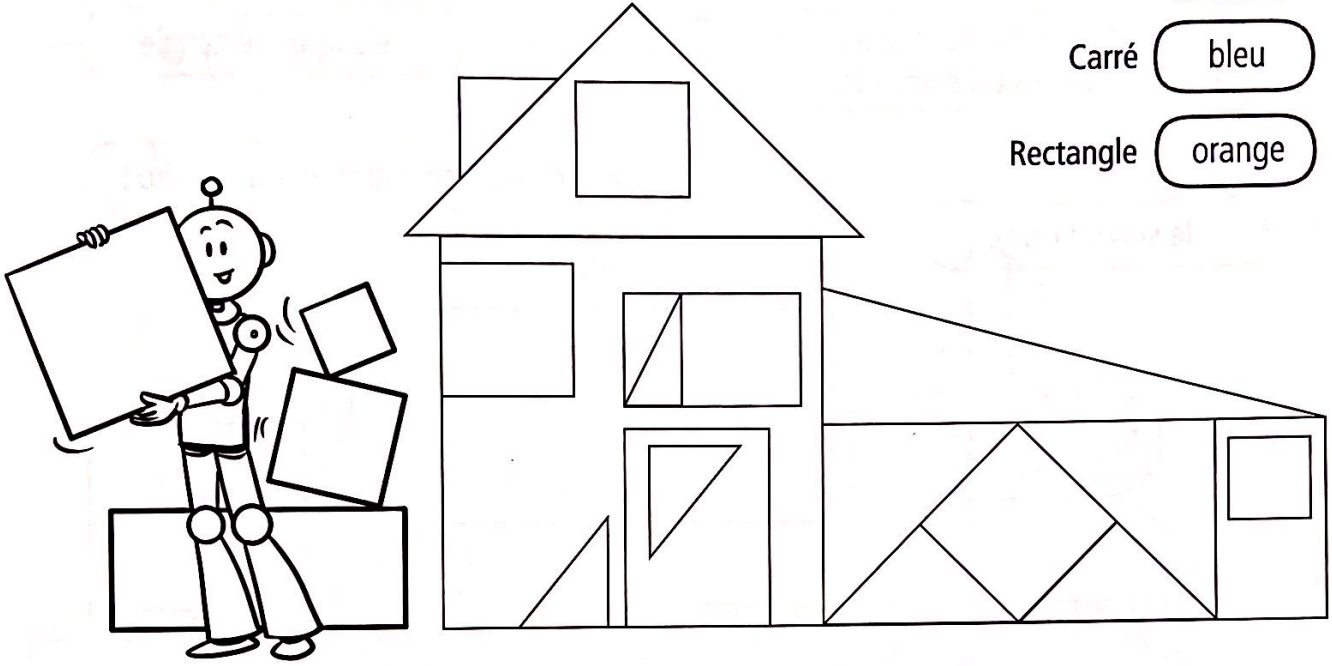

Colorie selon le code couleur.

Triangle rectangle : jaune

Carré : bleu

Rectangle : orange

2

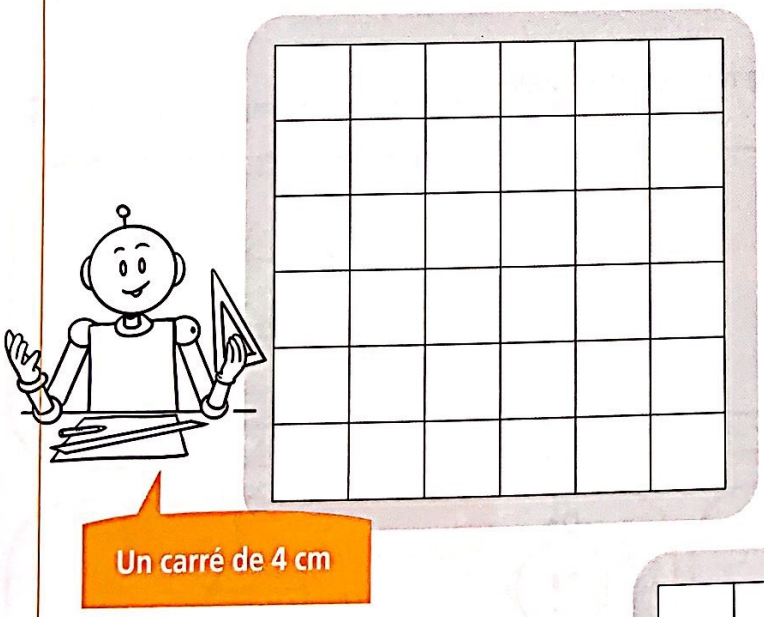

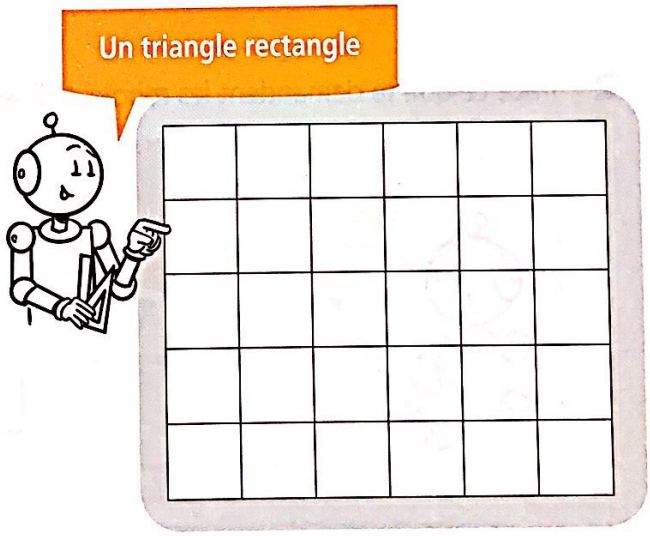

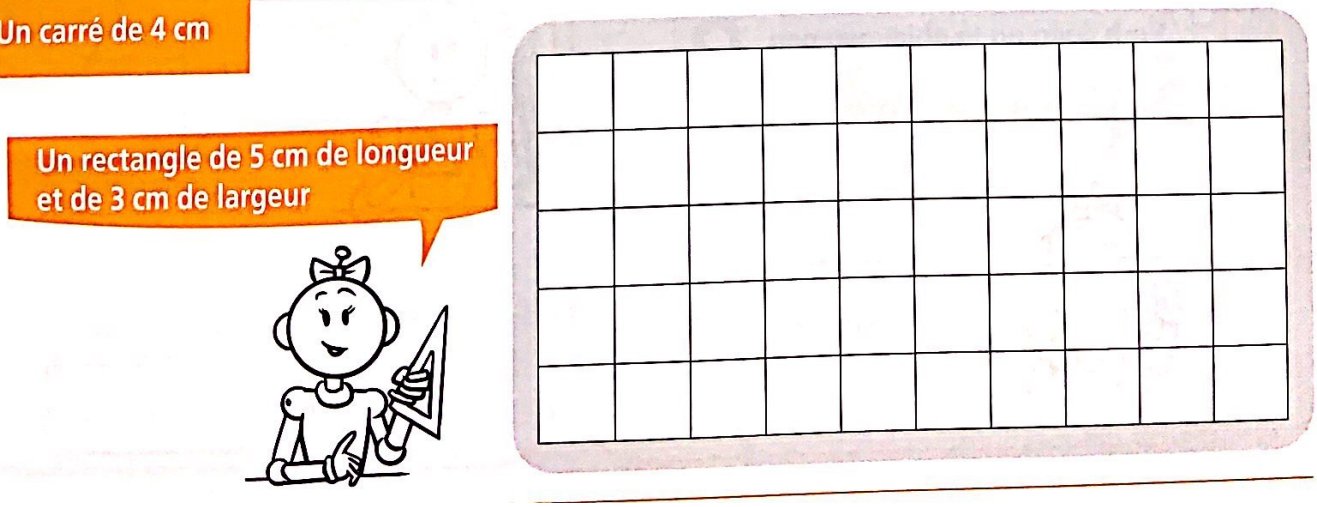

Trace ce que te demandent les robots. Utilise ta règle et ton équerre.

Scanné avec CamScanner

1

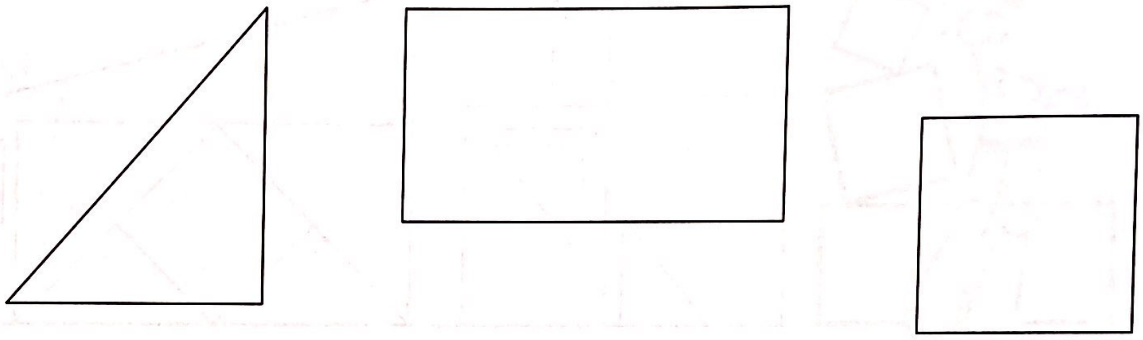

Colorie chaque polygone, sa description et son nom de la même couleur.

J'ai 4 côtés de même longueur, 4 angles droits et 4 sommets.

Je suis un rectangle.

J'ai 3 côtés, 3 sommets et 1 angle droit.

Je suis un carré.

J'ai 4 côtés, 4 angles droits et 4 sommets. Mes côtés opposés sont de même longueur.

Je suis un triangle rectangle.

2 Trace ce que te demandent les robots. Utilise ta règle et ton équerre.

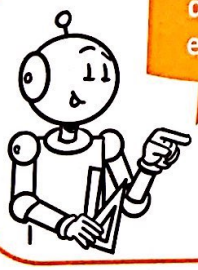

Un rectangle de 5 cm de longueur et de 3 cm de largeur

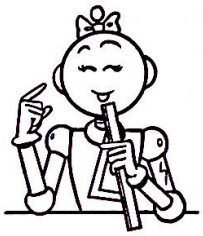

Un triangle rectangle

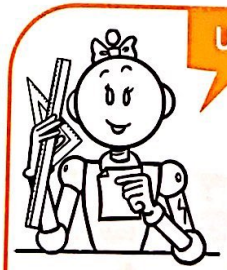

Un carré de 5 cm de côté

Scanné avec CamScanner